



# お金の計算①

なまえ \_\_\_\_\_


2つの  を計算して答えに記入しましょう！

(1) 


答え \_\_\_\_\_ 円

(2) 

答え \_\_\_\_\_ 円

(3) 

答え \_\_\_\_\_ 円

(4) 

答え \_\_\_\_\_ 円